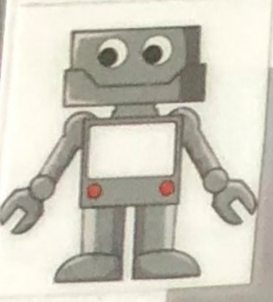

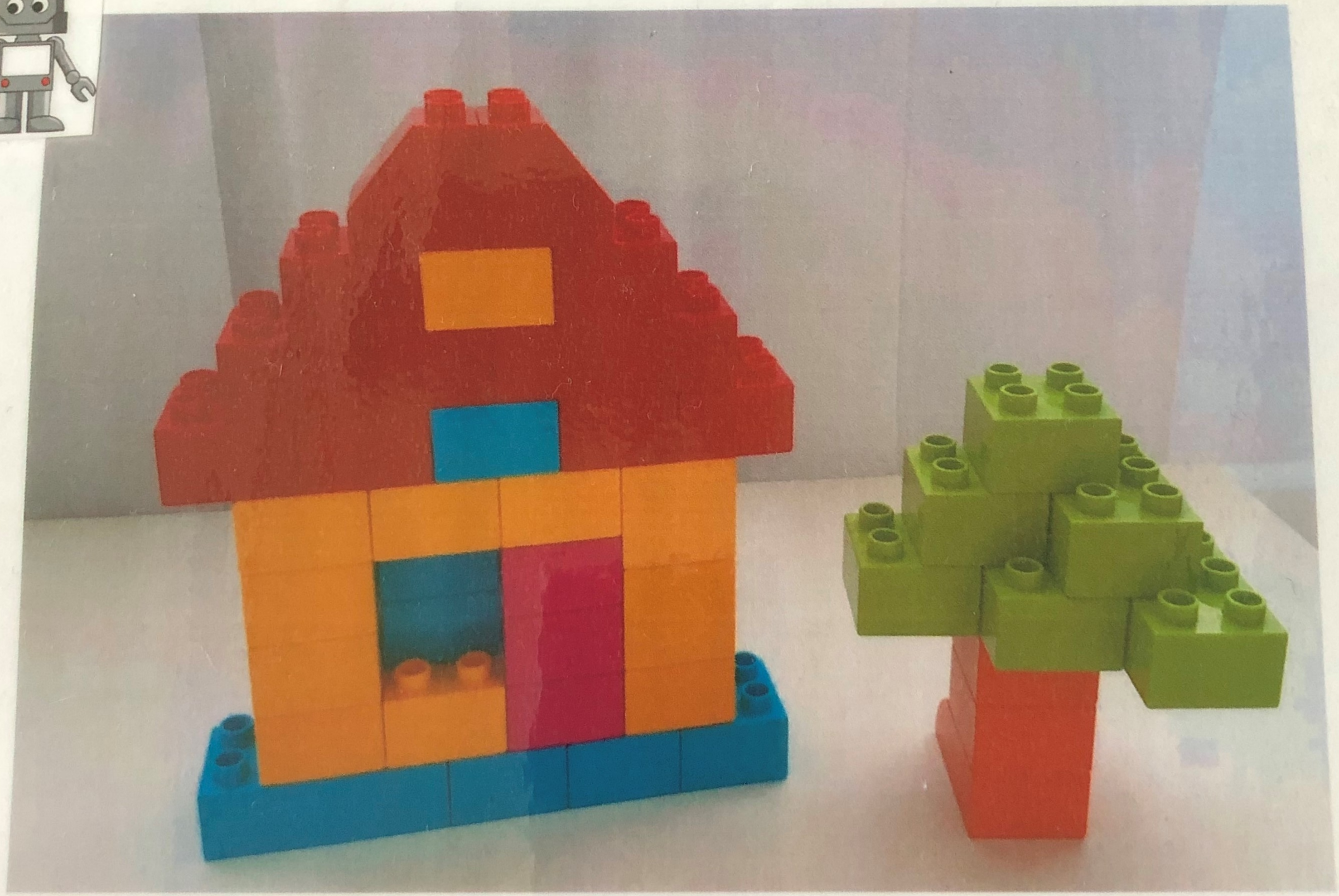

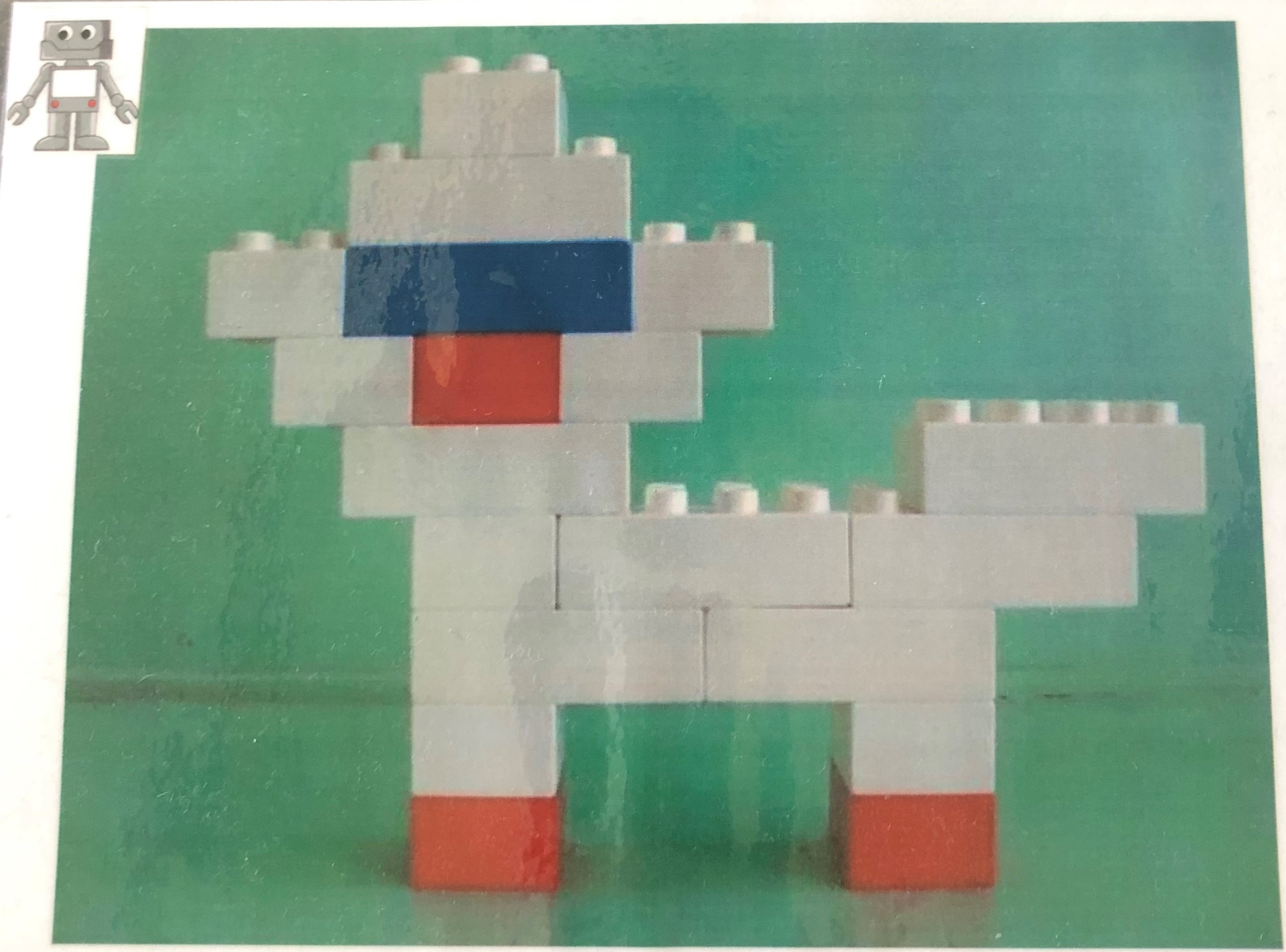

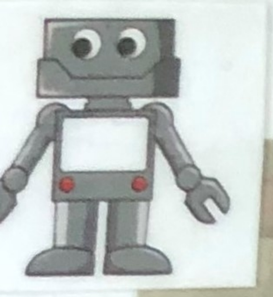

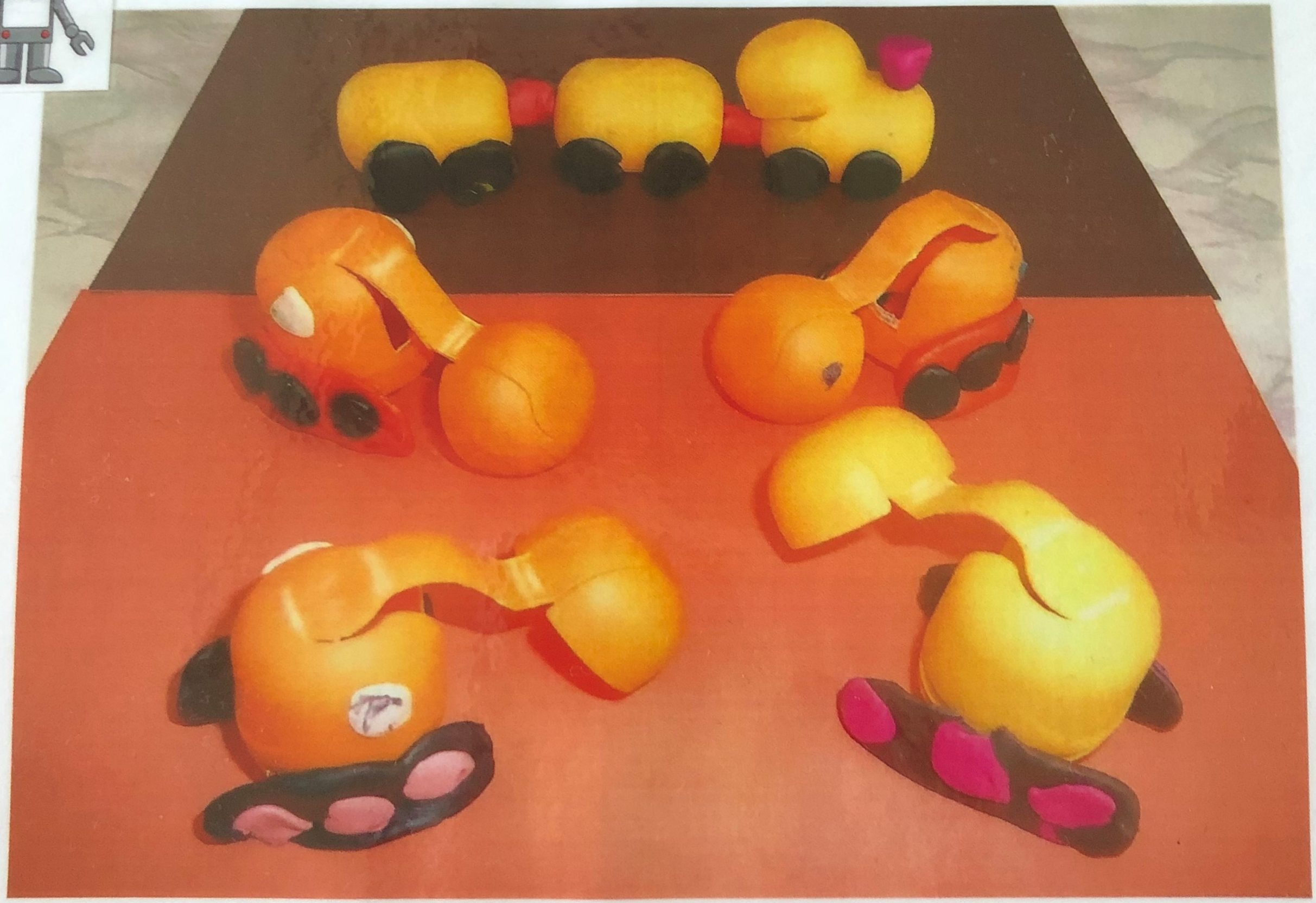

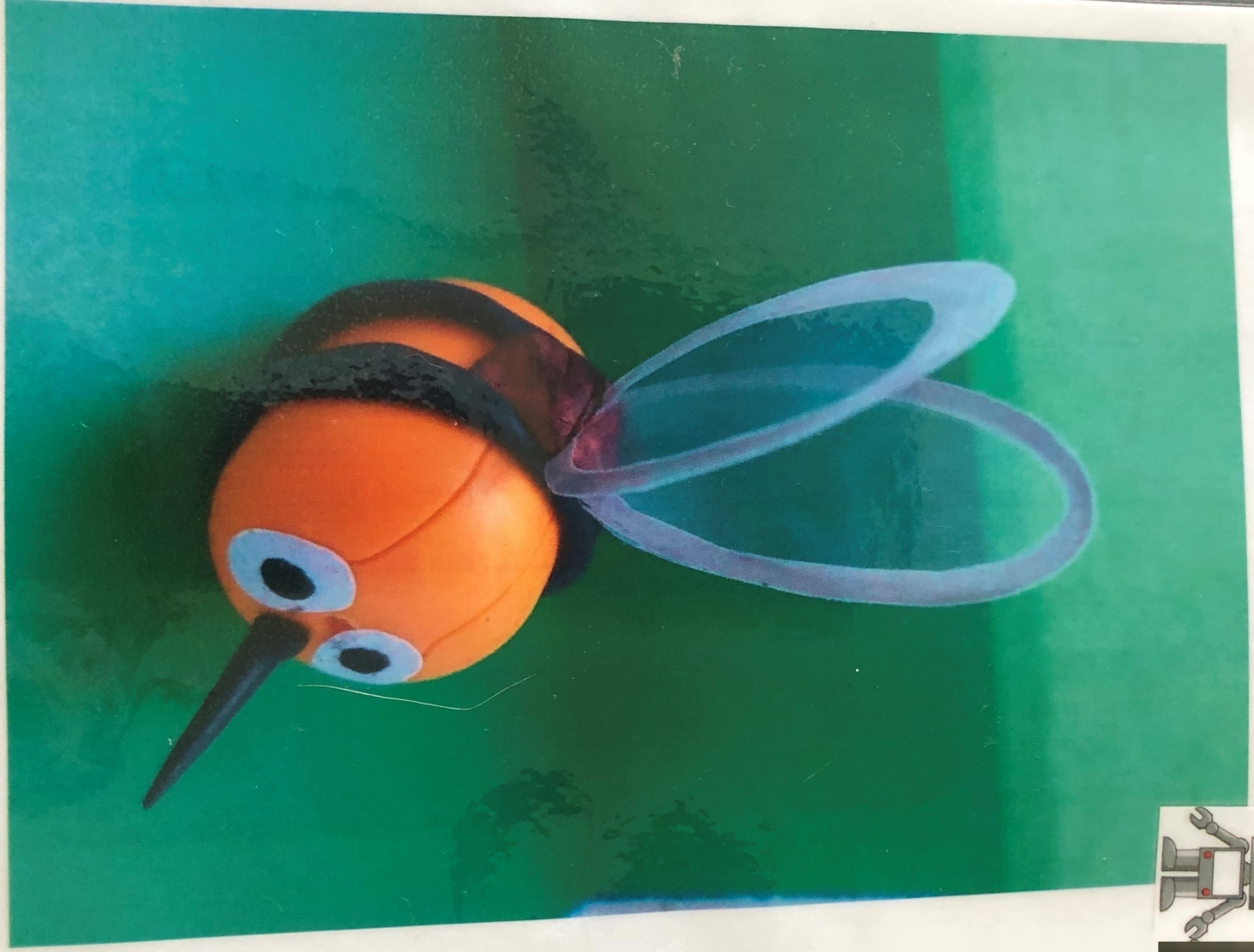

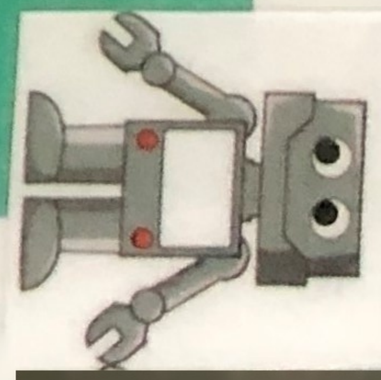

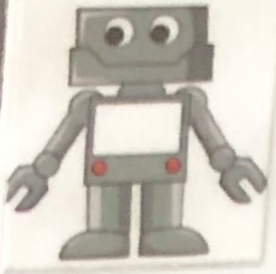

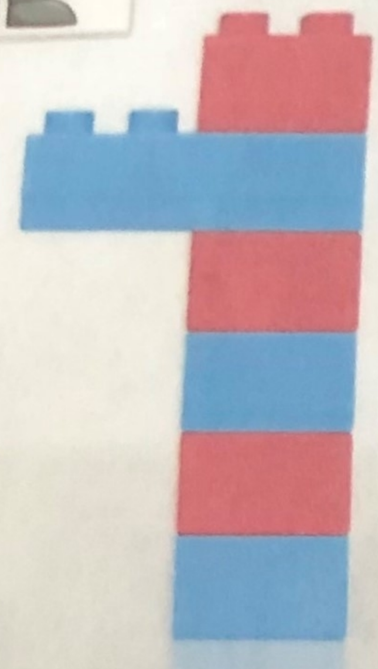

1

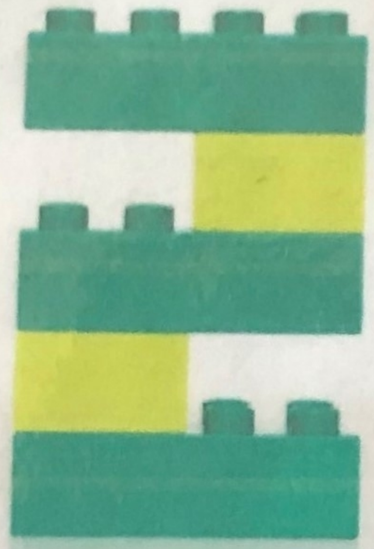

2

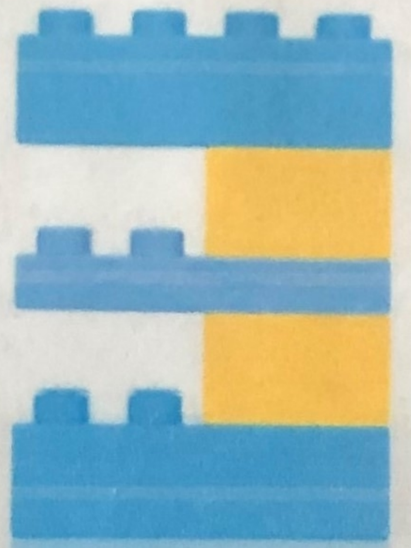

3

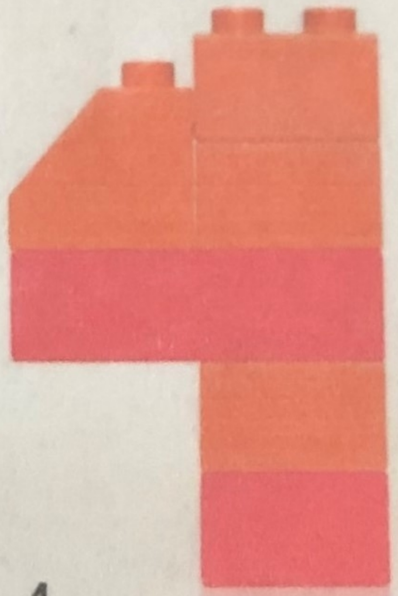

4

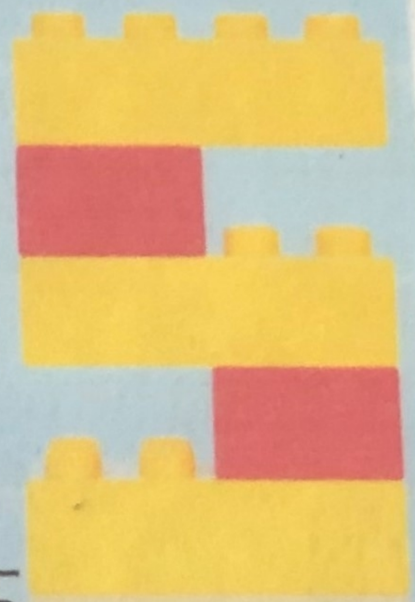

5

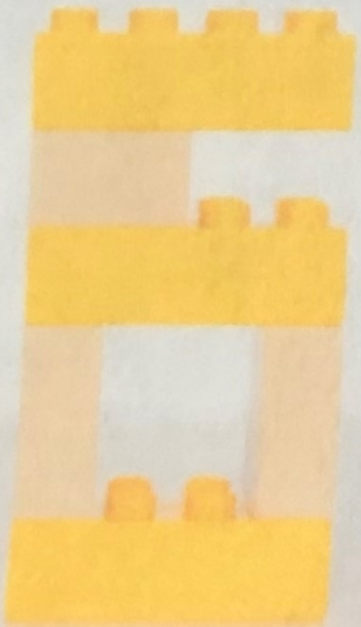

6

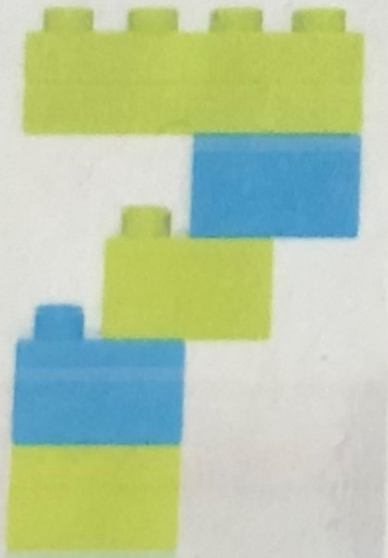

7

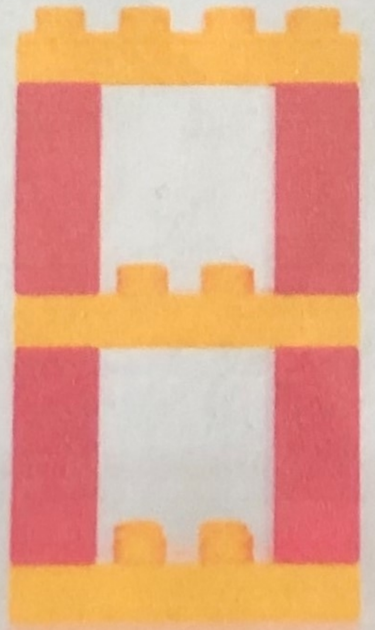

8

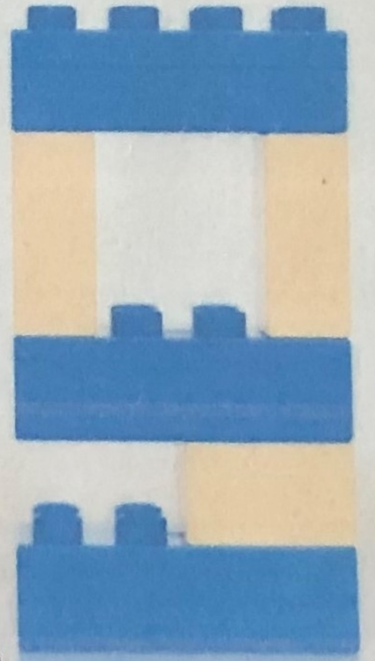

9

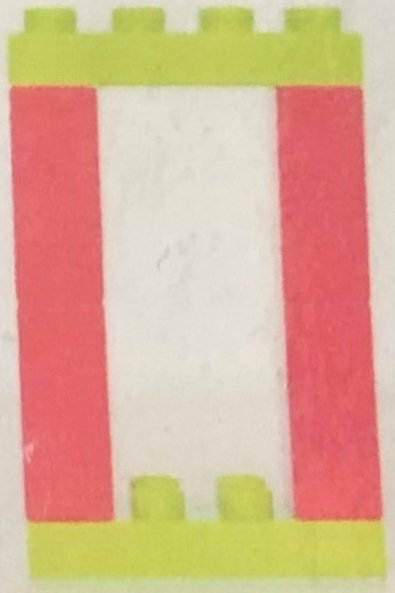

0

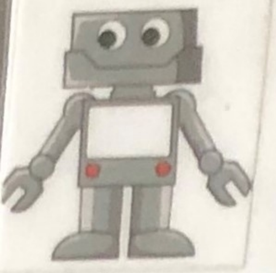

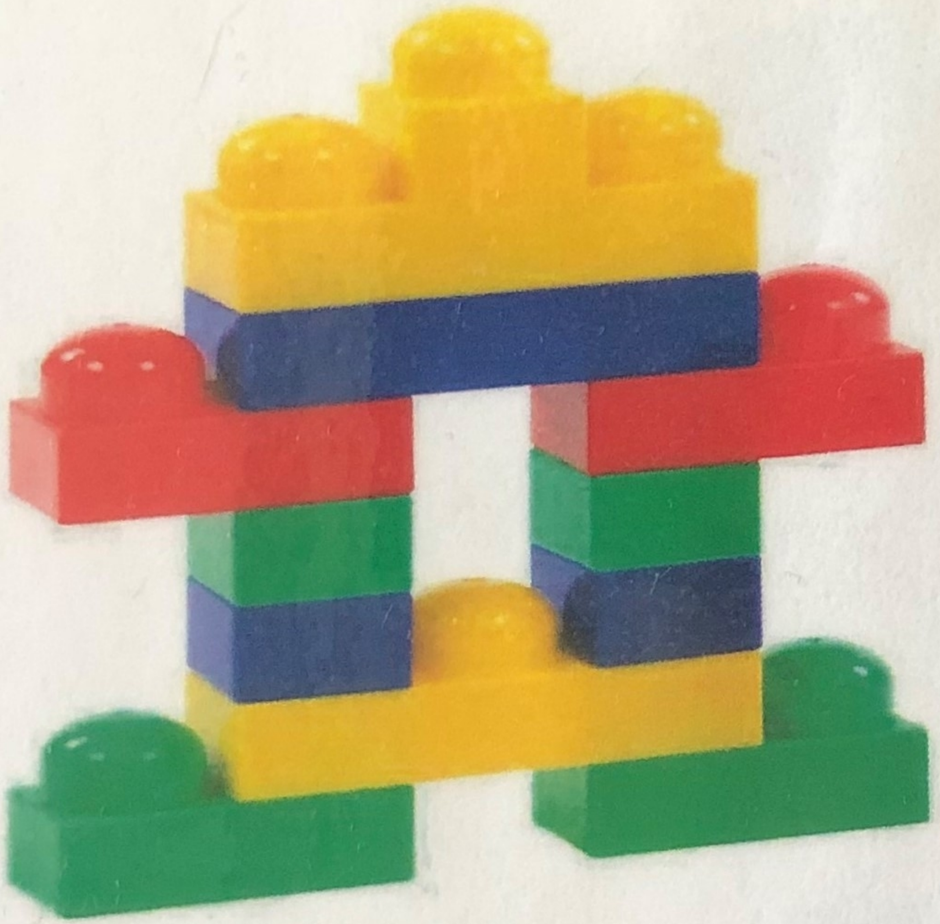

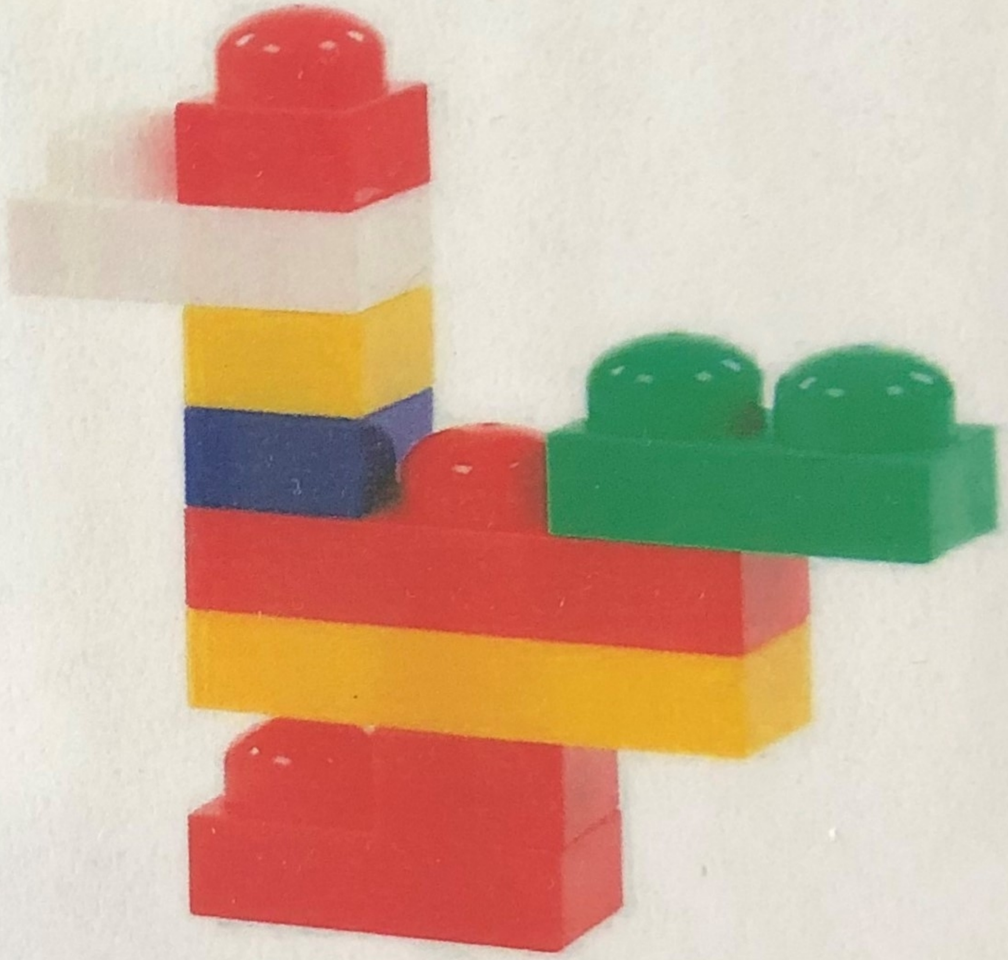

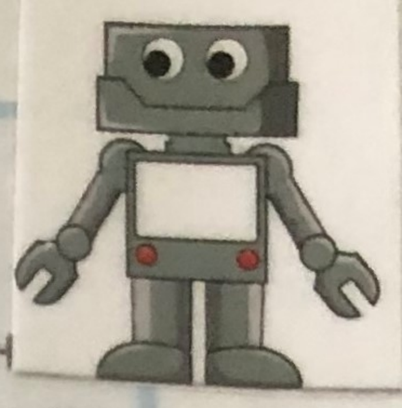

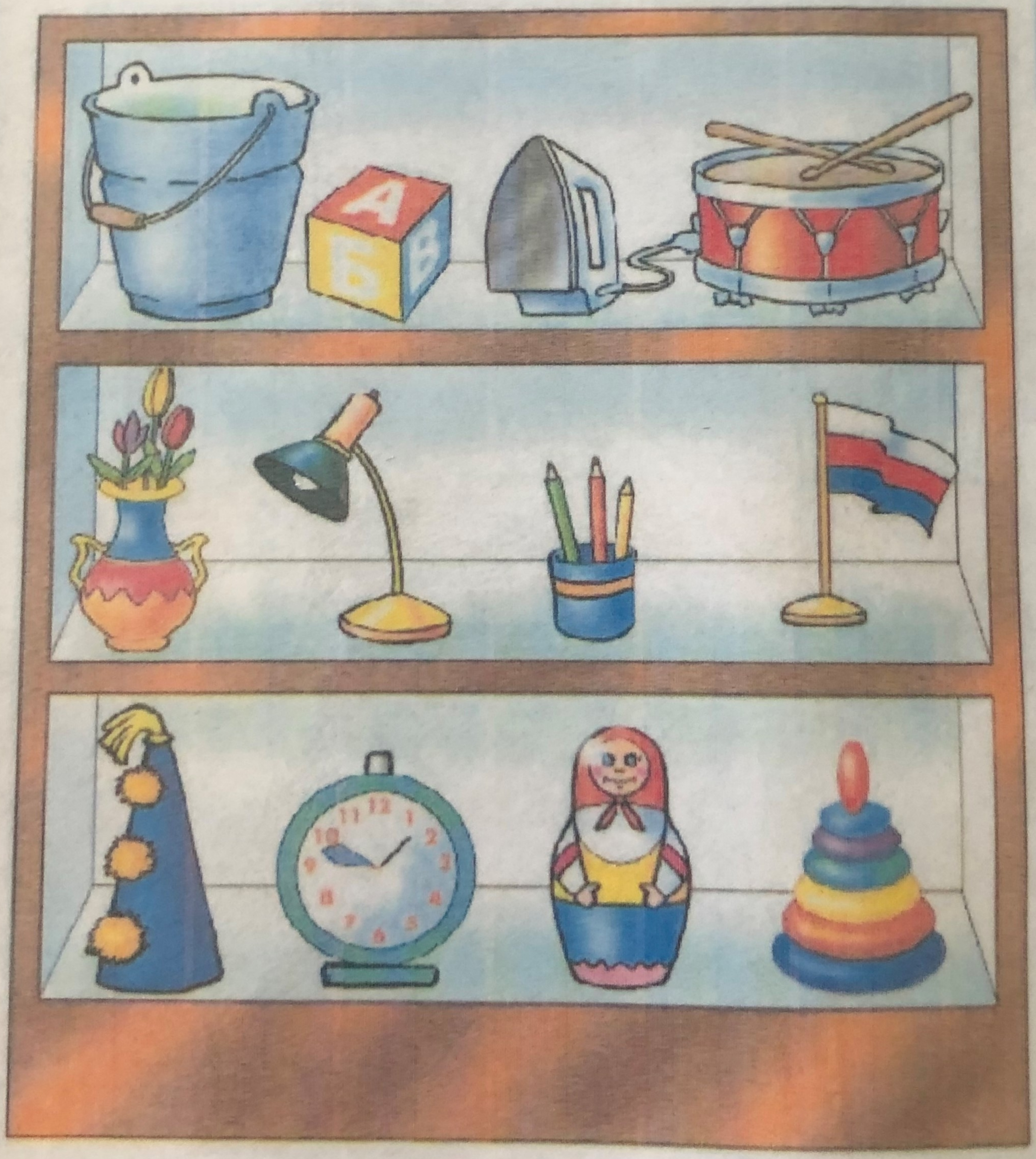

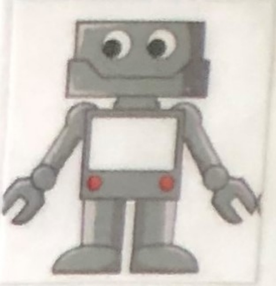

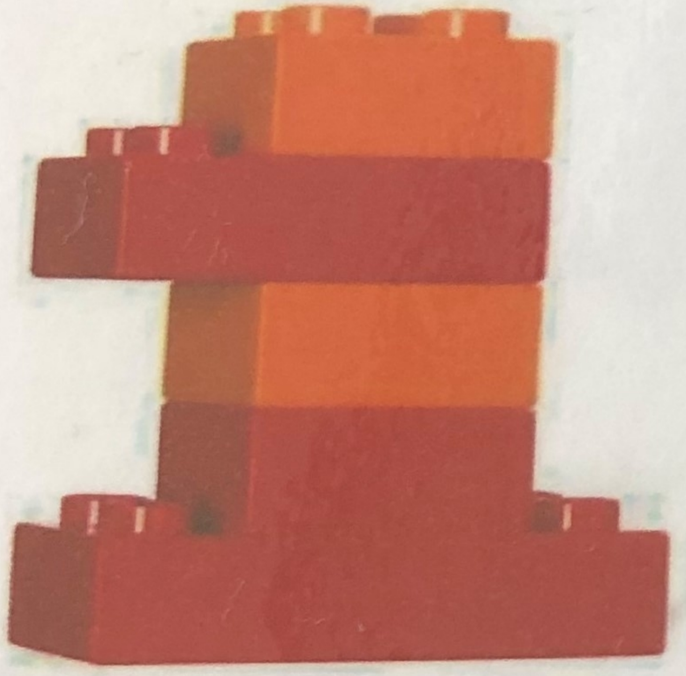

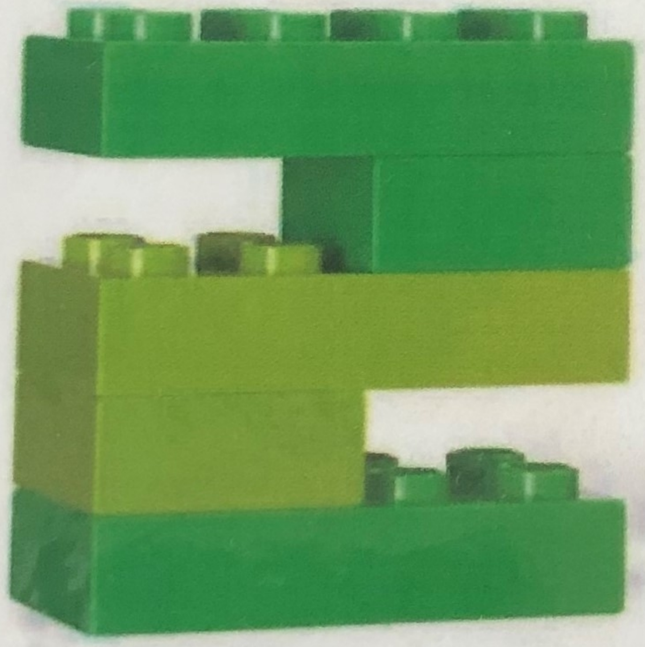

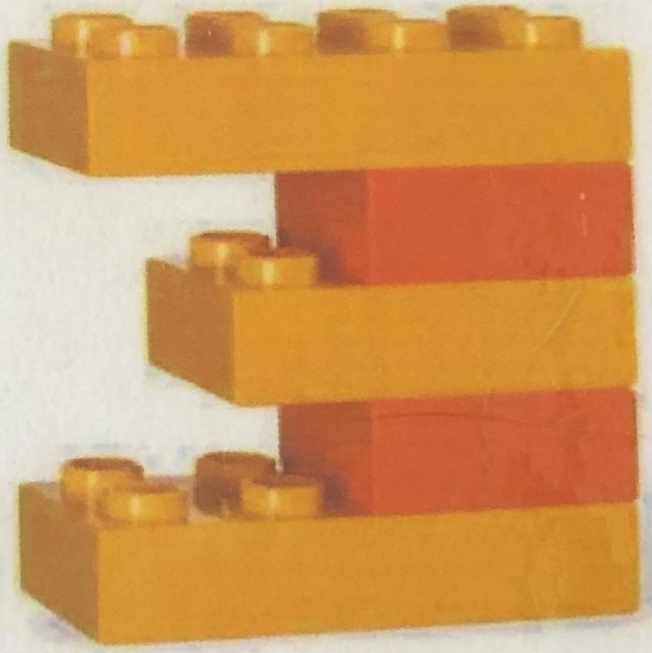

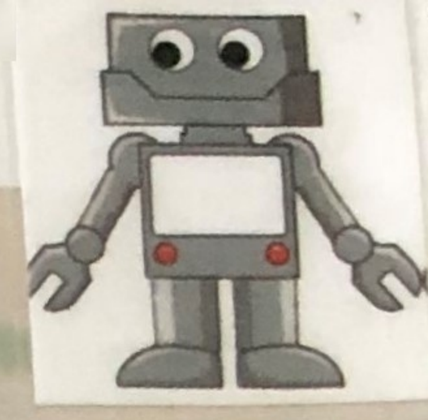

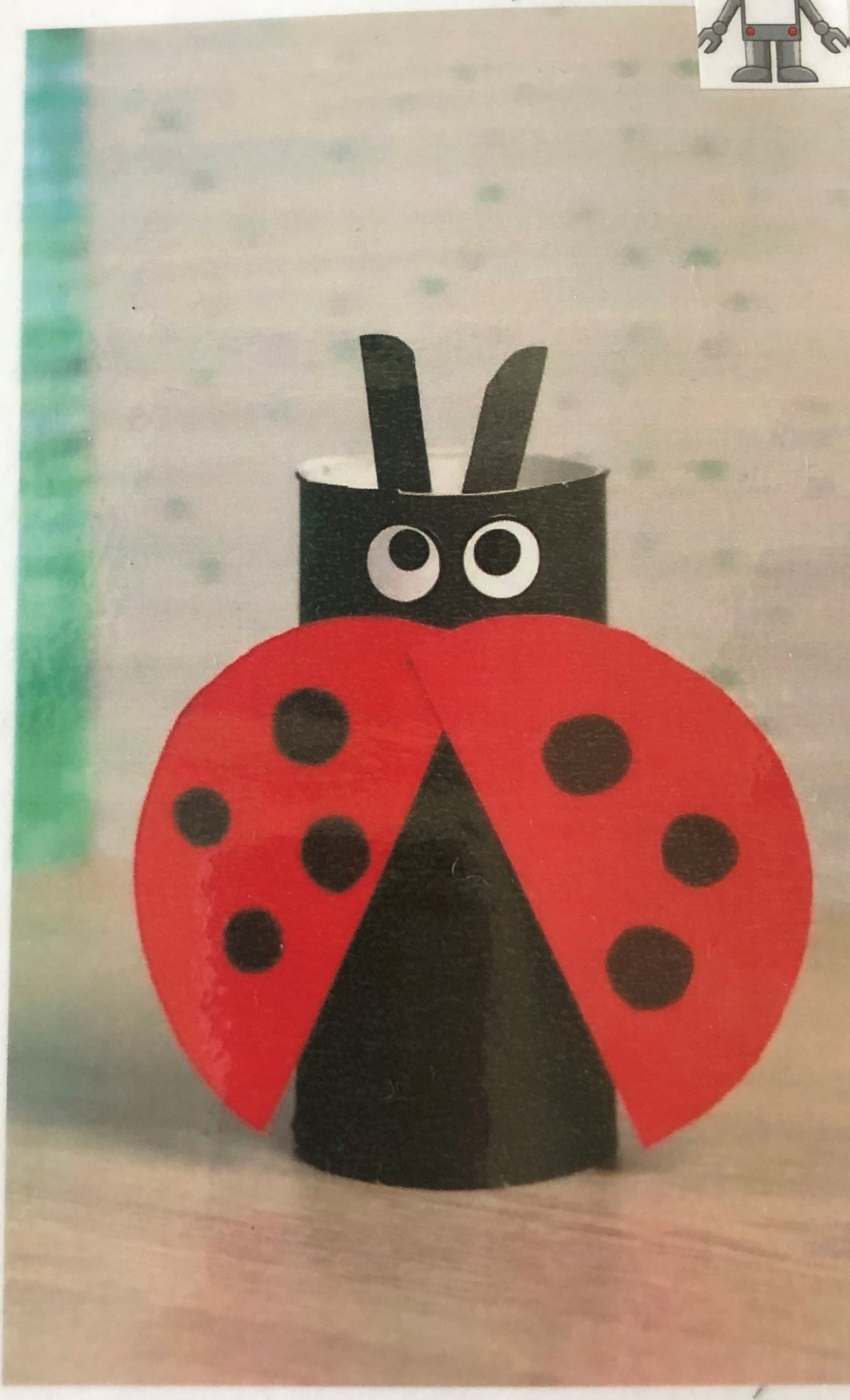

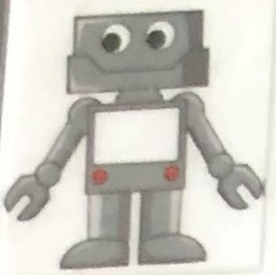

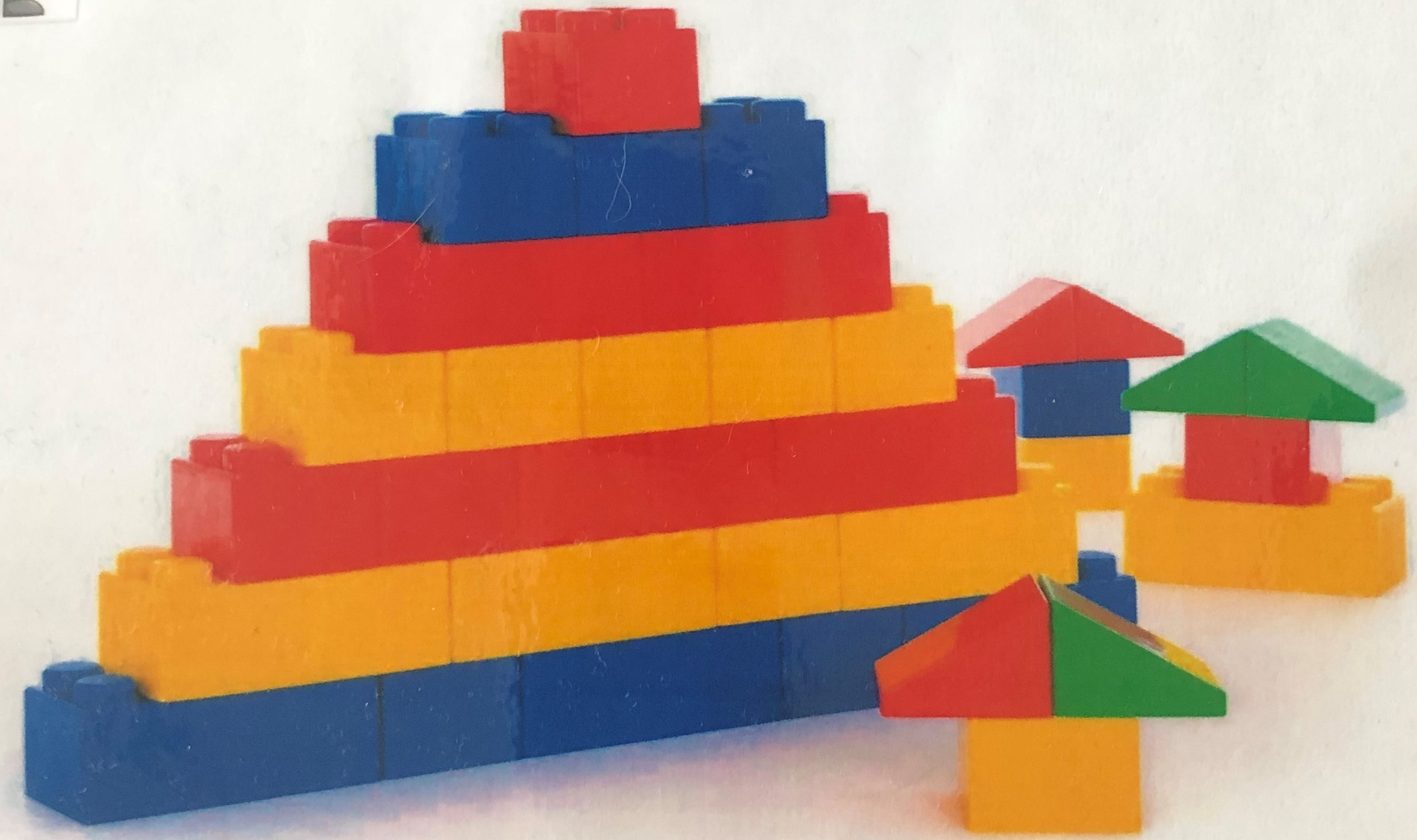

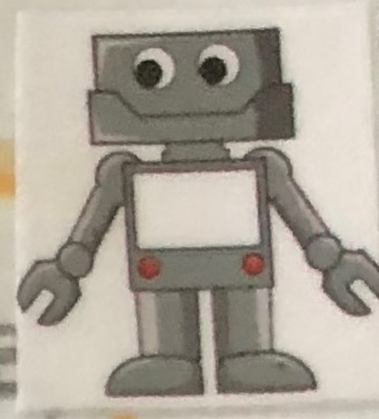

Найди и назови предмет:
крайний слева на верхней полке; крайний справа на нижней полке; крайний слева на средней полке; между ведром и утюгом; справа от вазы; слева от матрёшки.
Расскажи, как расположены остальные предметы.

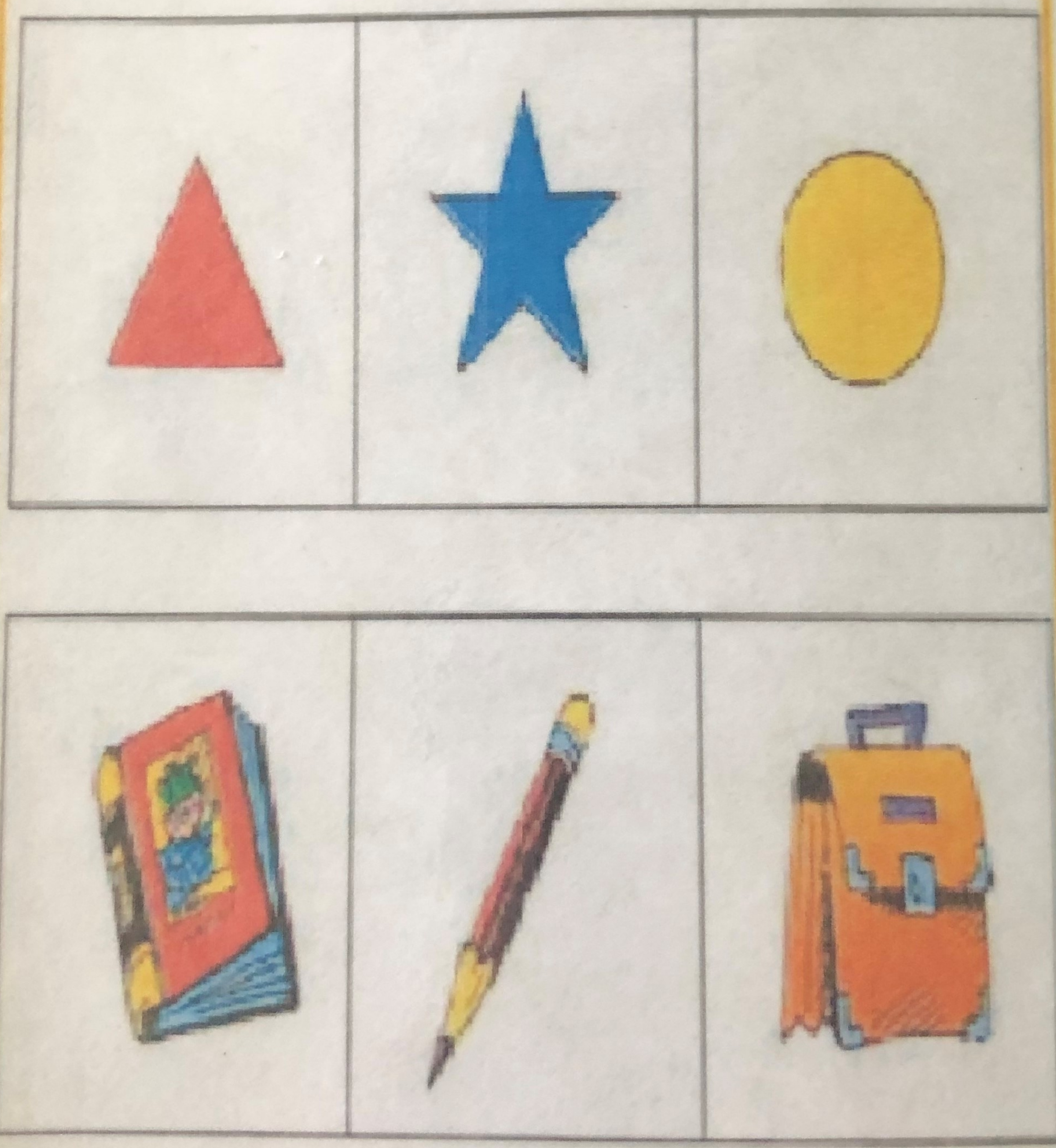

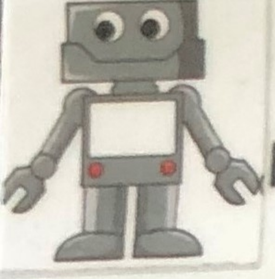

Какая из картинок расположена справа, какая слева и какая посередине?

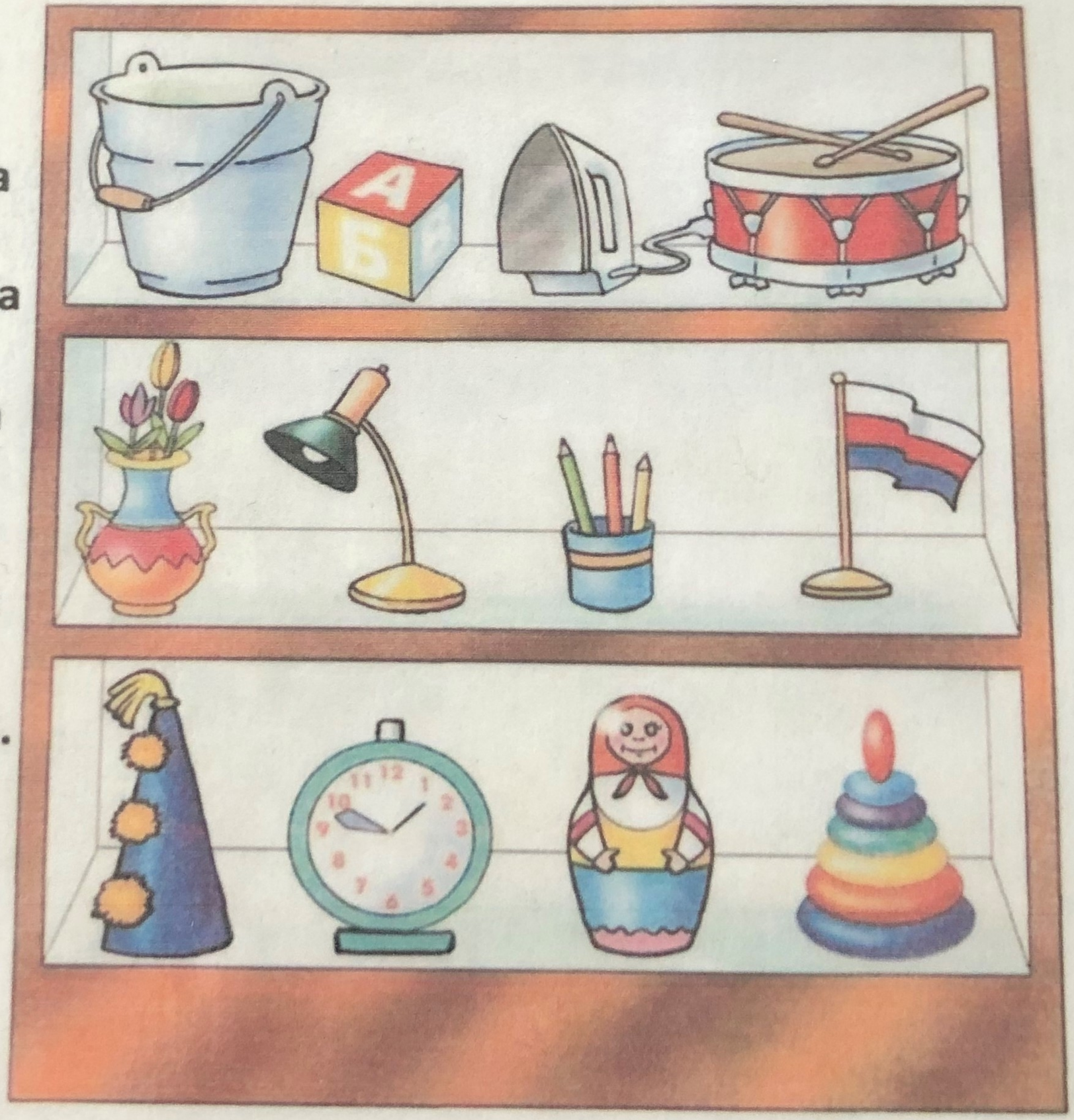

Найди и назови предмет:
крайний слева на верхней полке;
крайний справа на нижней полке;
крайний слева на средней полке;
между ведром и утюгом;
справа от вазы;
слева от матрёшки.
Расскажи, как расположены остальные предметы.

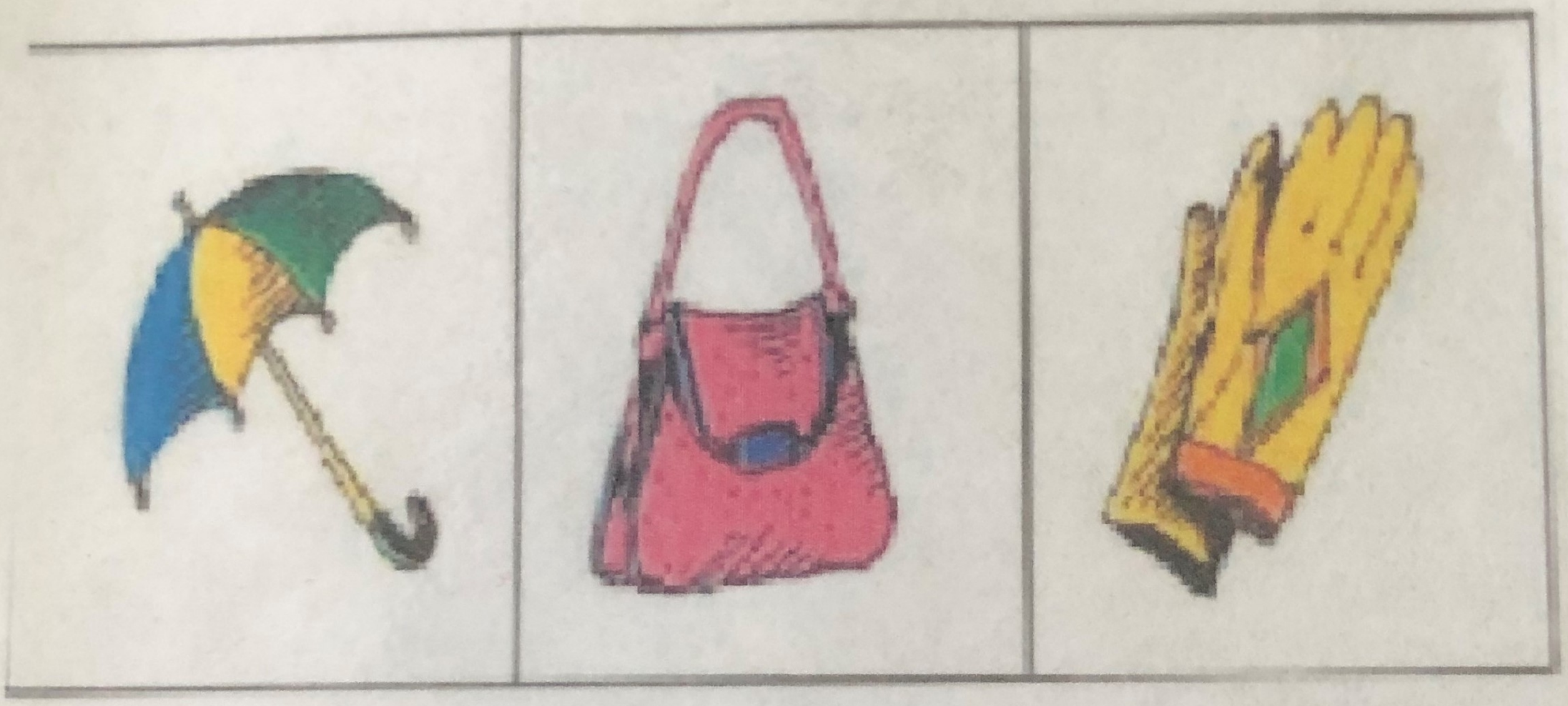

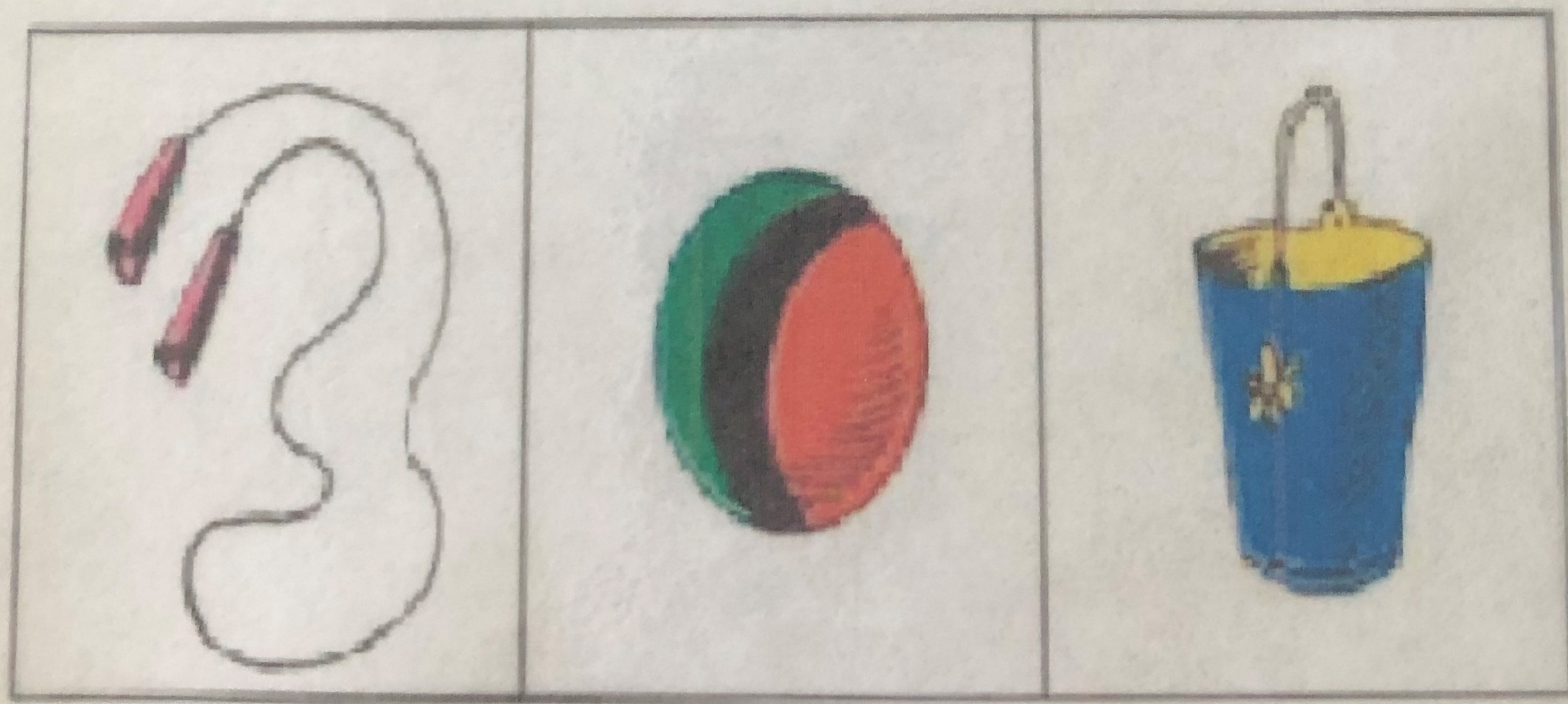

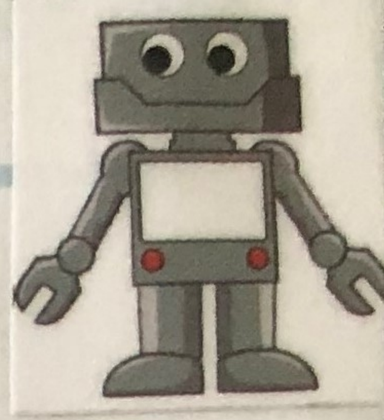

Назови, какие предметы располож
слева, какие посередине, какие справа.

.. Найди картинку, на которой треугольник нарисован справа от квадрата и под кругом; квадрат слева от круга и над овалом. Расскажи, как расположены фигуры на других картинках.

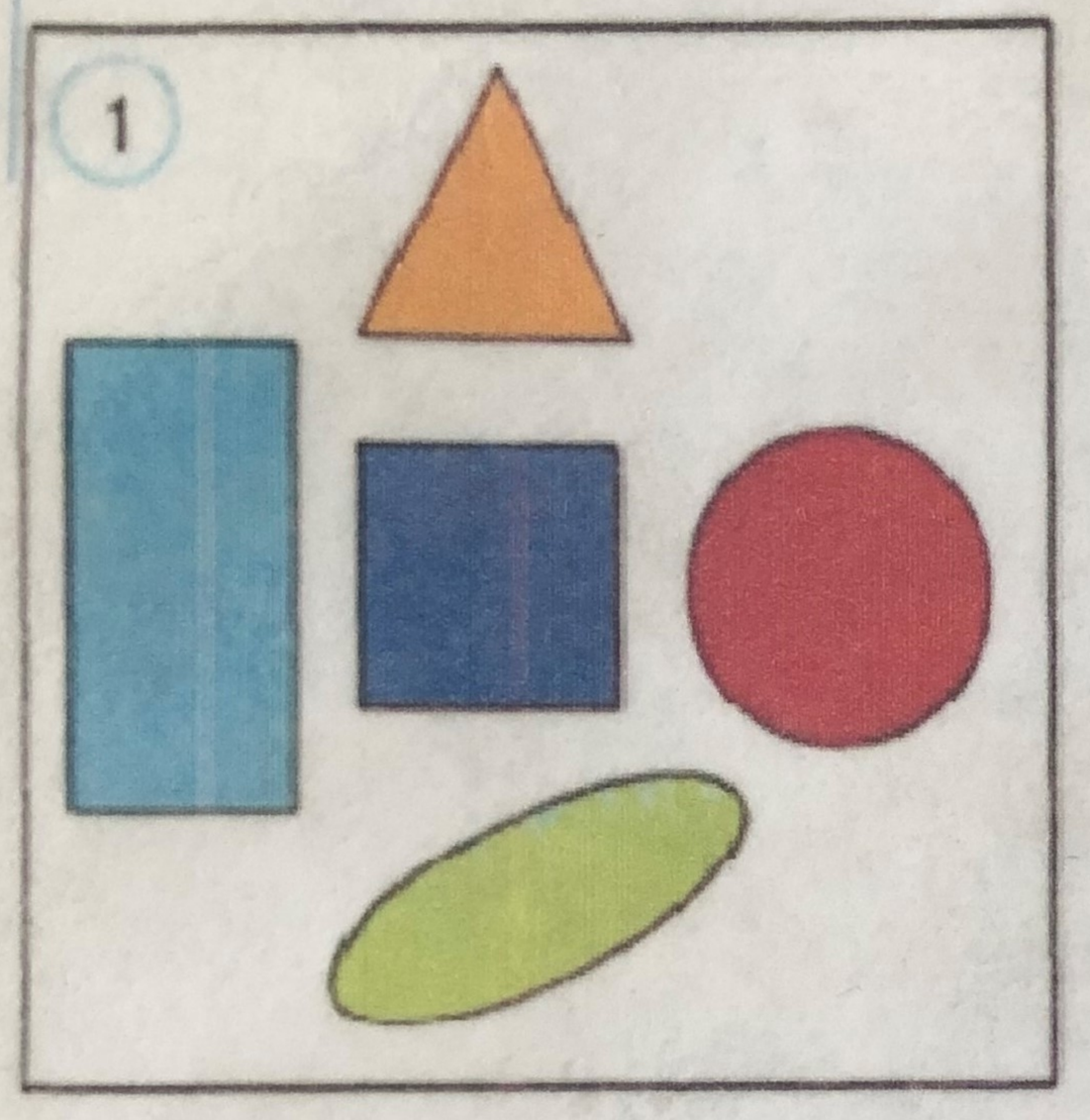

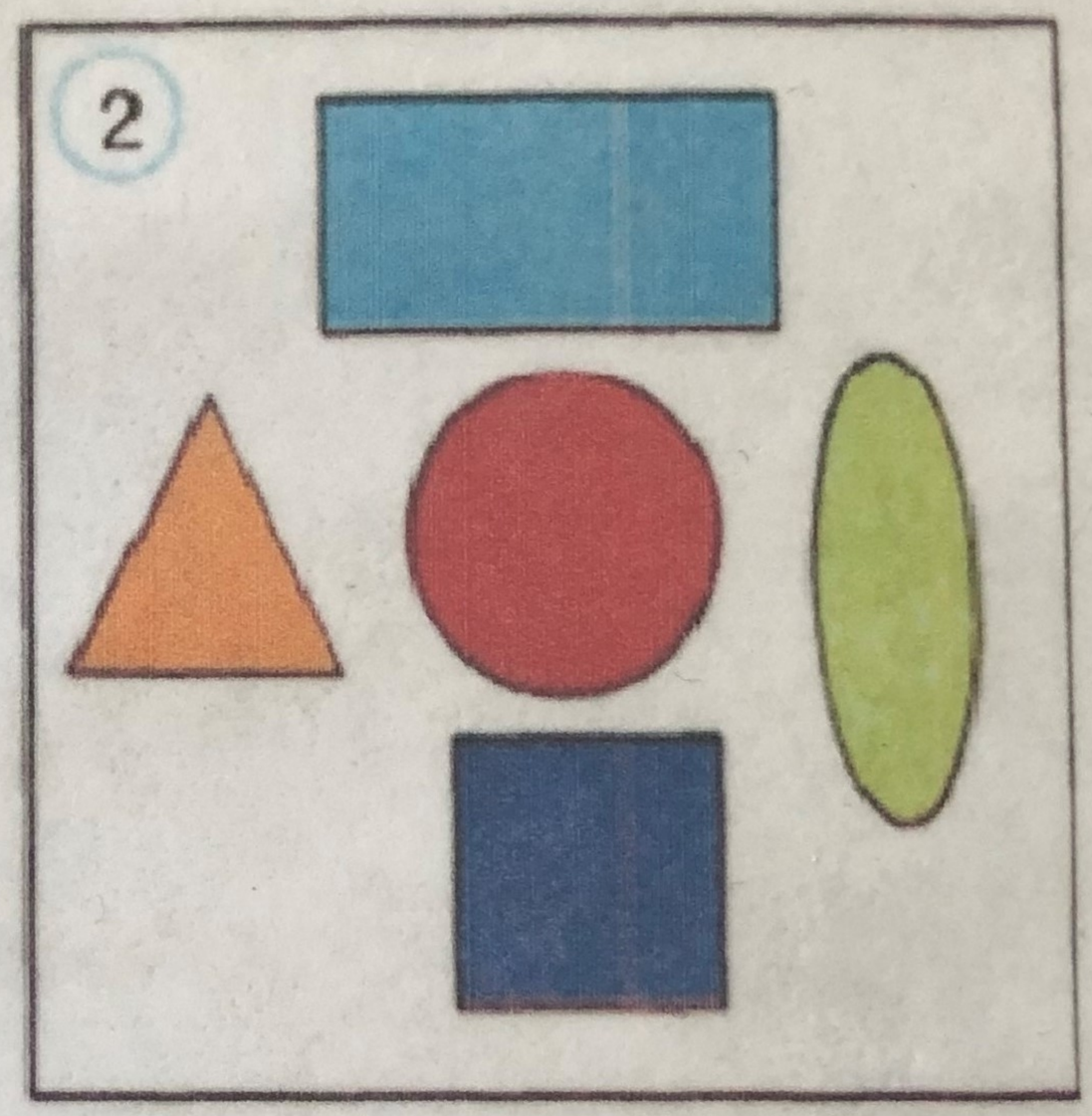

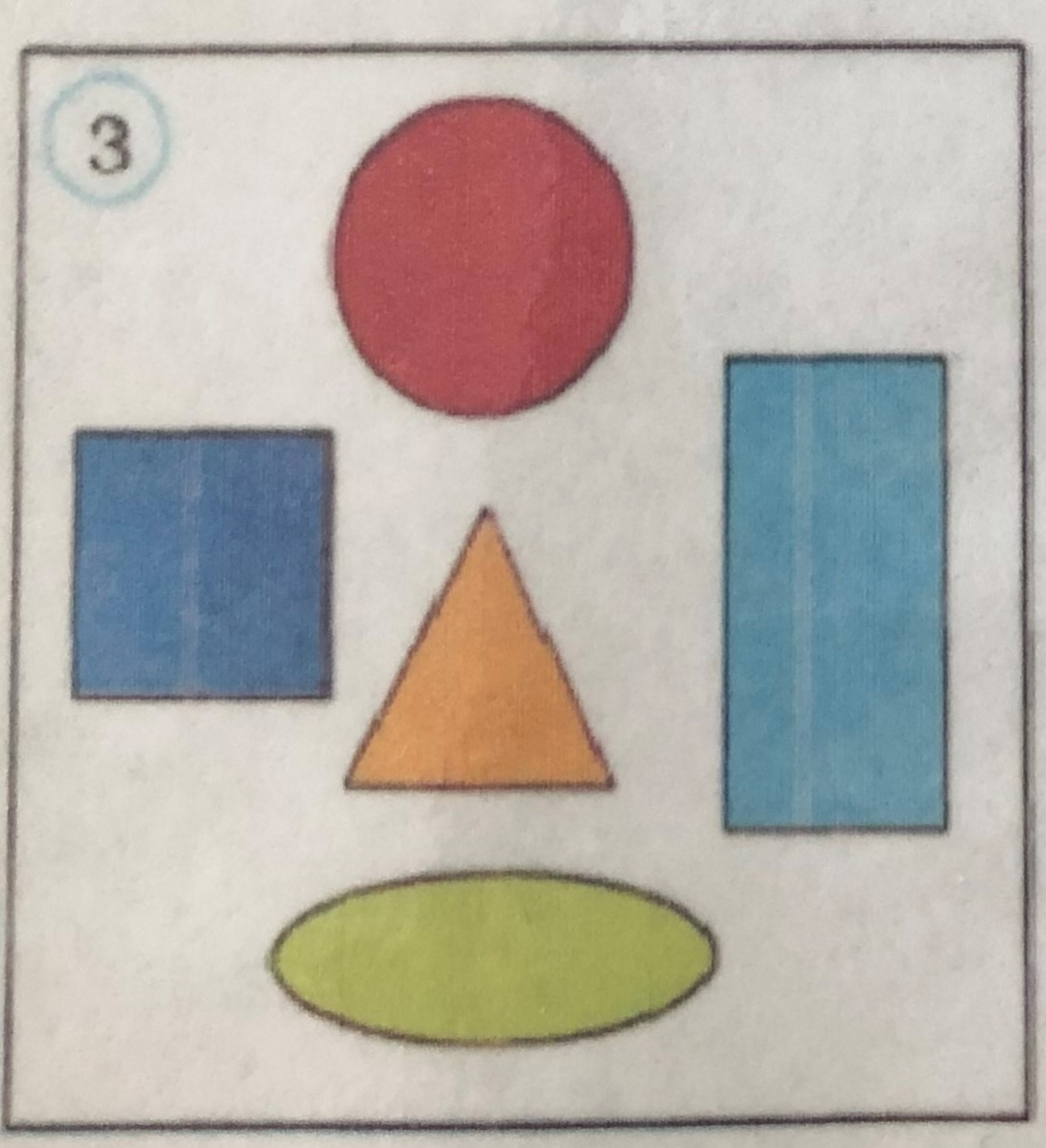

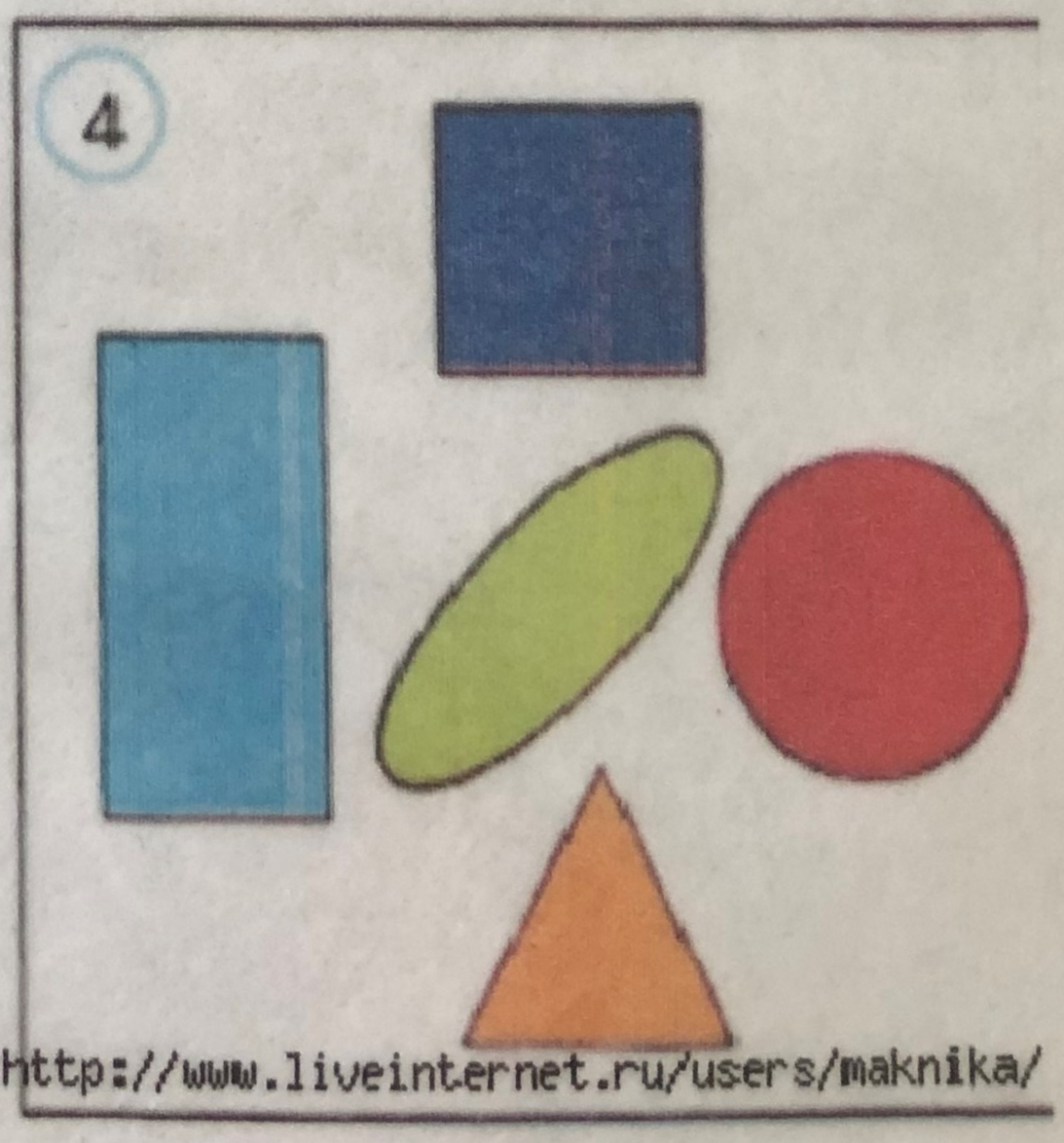

http://www.liveinternet.ru/users/maknika/

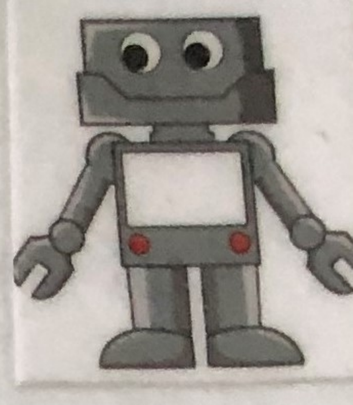

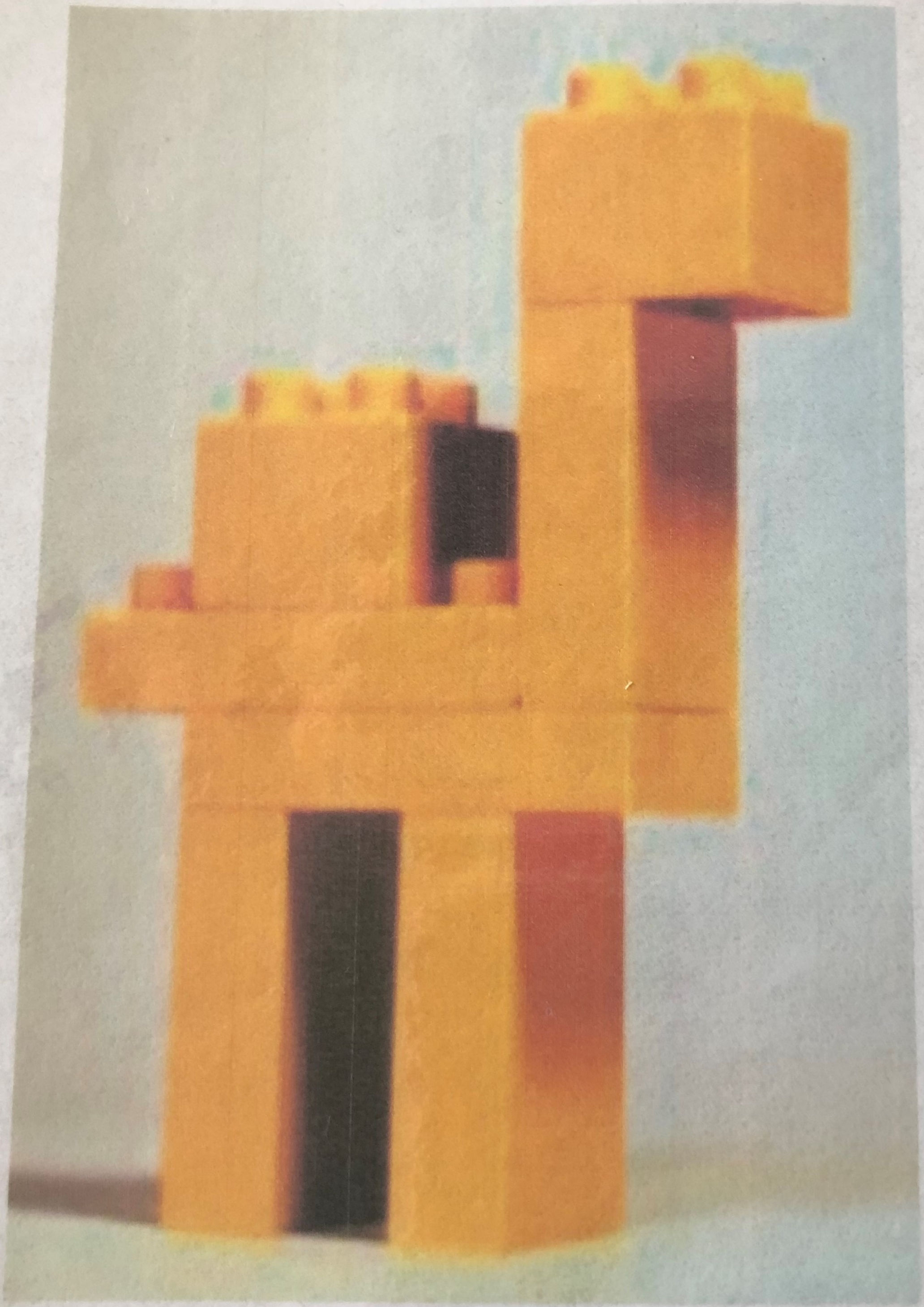

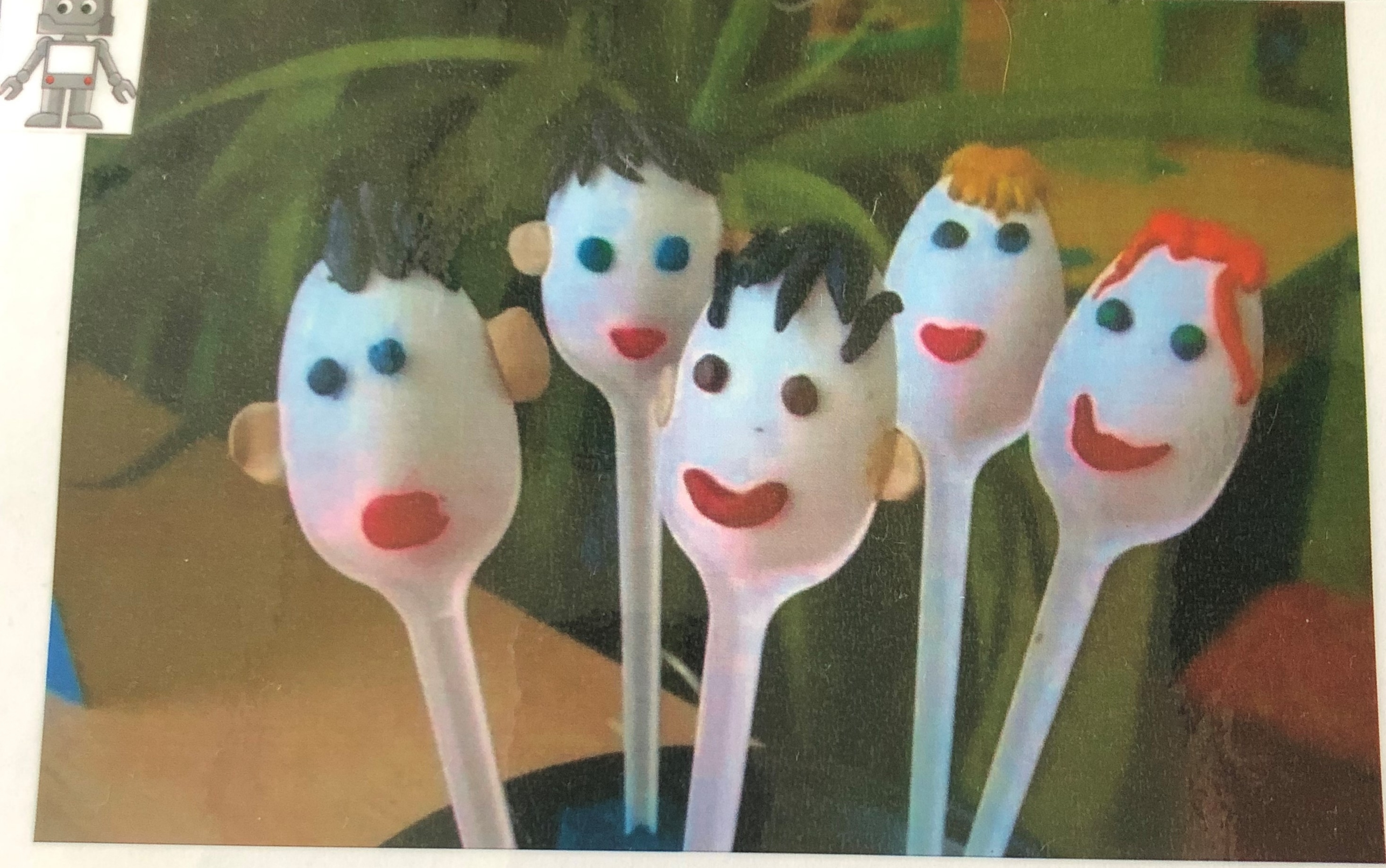